SCHRÄGRISSTRAINING

1 2 3 4 5 6 **Objekt 01 / 02**

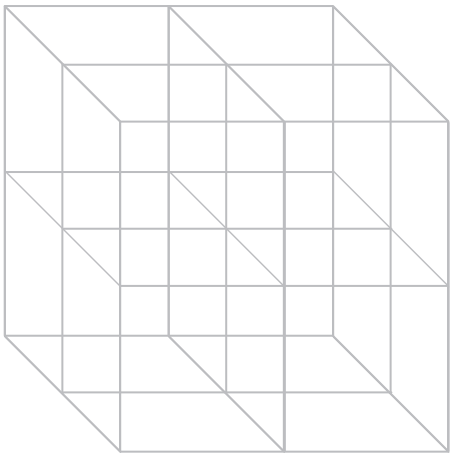

A

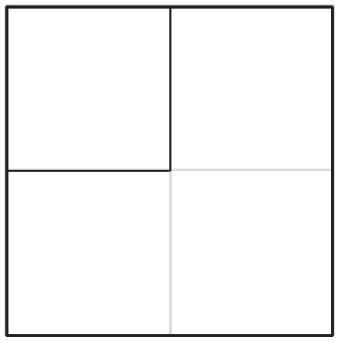

S

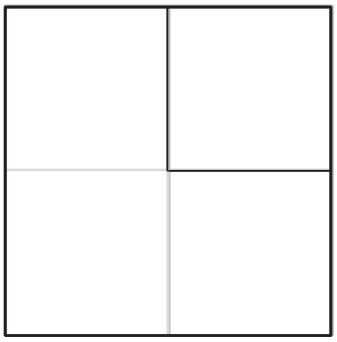

G

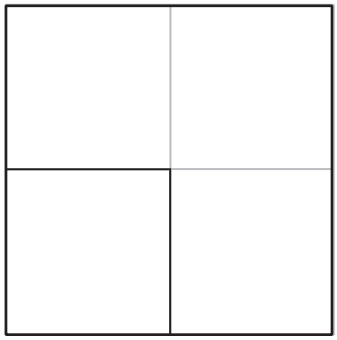

* Zeichne hier das durch die drei Risse festgelegte Objekt in Schrägrissdarstellung ein.

Stufe 1 I Objekt 01

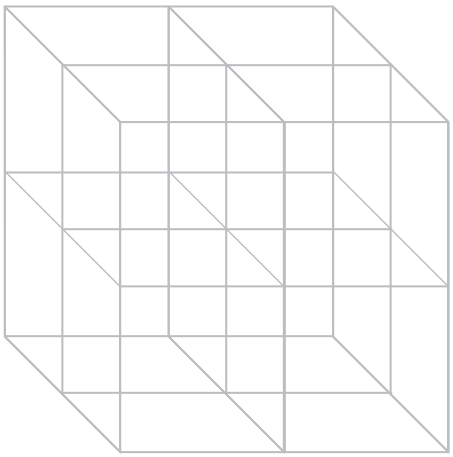

A

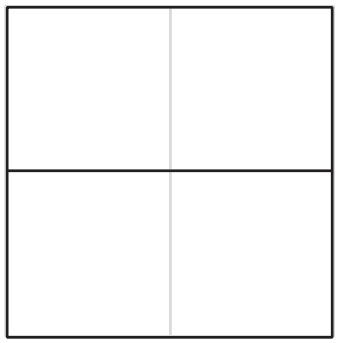

S

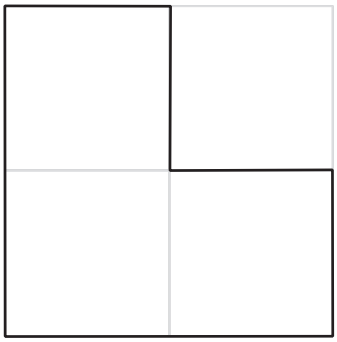

G

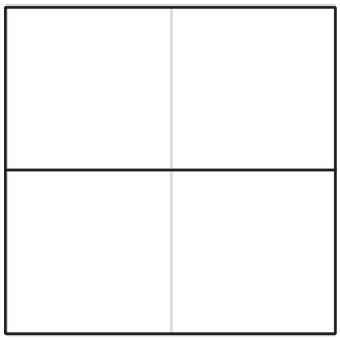

* Zeichne hier das durch die drei Risse festgelegte Objekt in Schrägrissdarstellung ein.

Stufe 1 I Objekt 02

SCHRÄGRISSTRAINING

1 2 3 4 5 6 **Objekt 03 / 04**

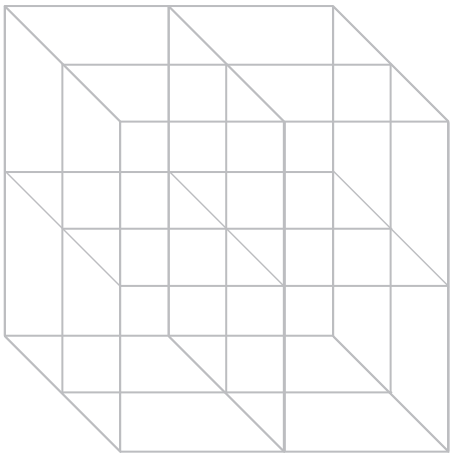

A

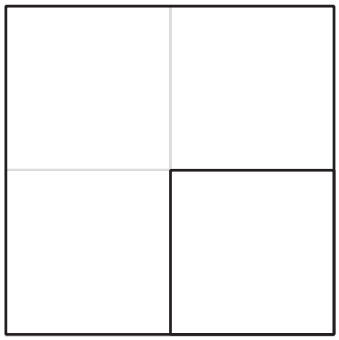

S

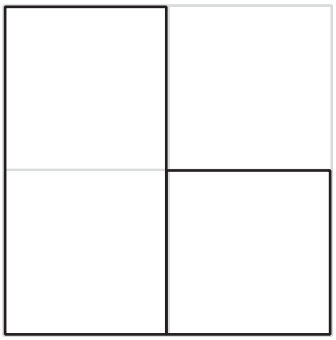

G

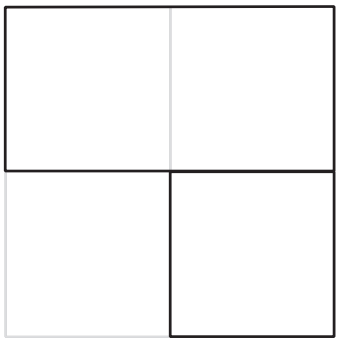

* Zeichne hier das durch die drei Risse festgelegte Objekt in Schrägrissdarstellung ein.

Stufe 1 I Objekt 03

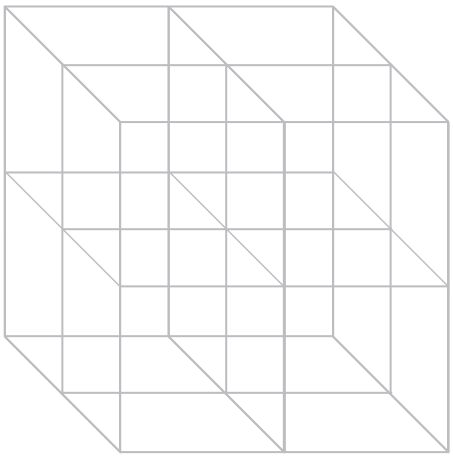

A

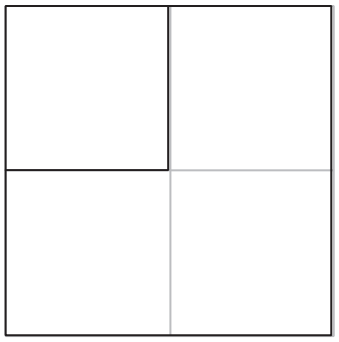

S

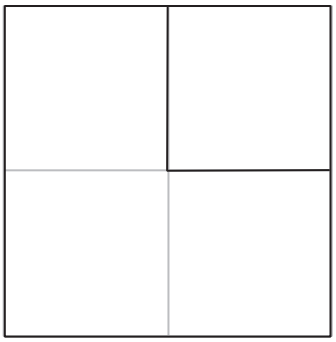

G

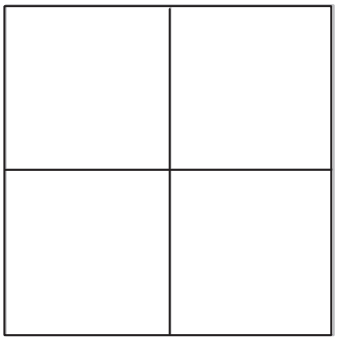

* Zeichne hier das durch die drei Risse festgelegte Objekt in Schrägrissdarstellung ein.

Stufe 1 I Objekt 04

SCHRÄGRISSTRAINING

1 2 3 4 5 6 **Objekt 05 / 06**

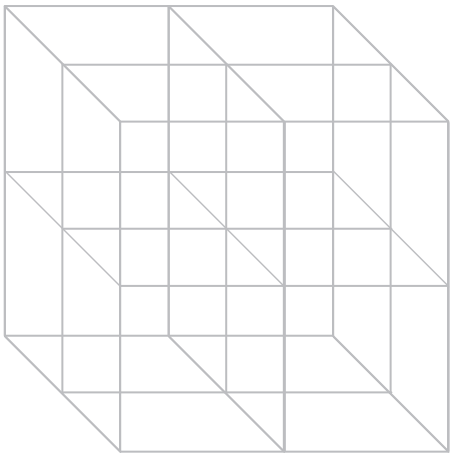

A

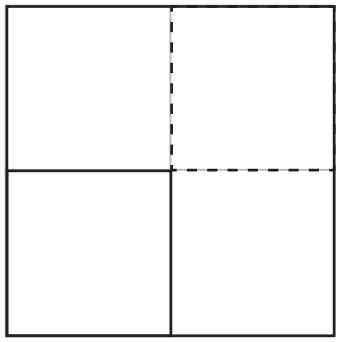

S

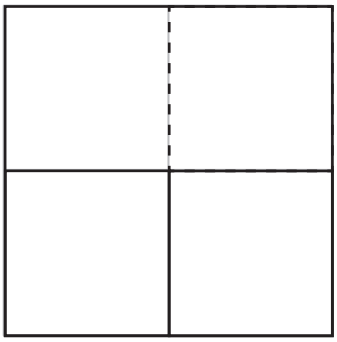

G

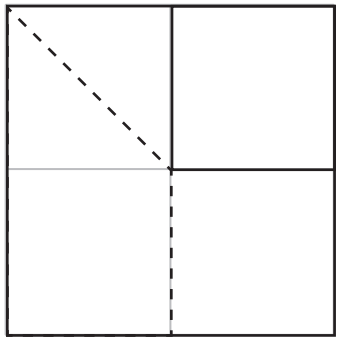

* Zeichne hier das durch die drei Risse festgelegte Objekt in Schrägrissdarstellung ein.

Stufe 1 I Objekt 05

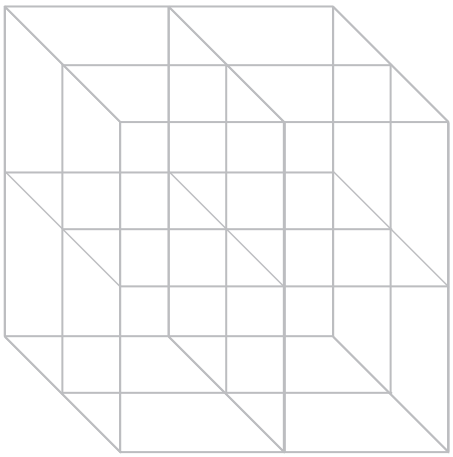

A

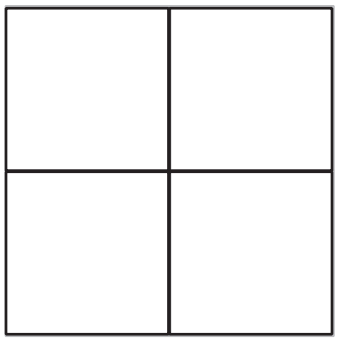

S

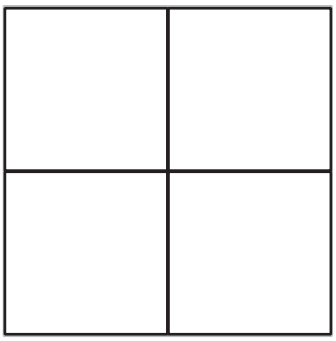

G

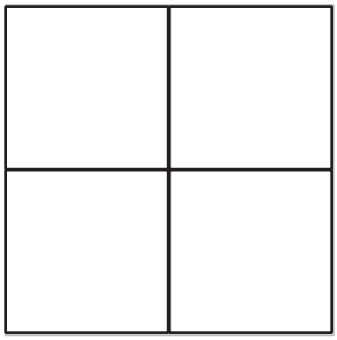

* Zeichne hier das durch die drei Risse festgelegte Objekt in Schrägrissdarstellung ein.

Stufe 1 I Objekt 06

SCHRÄGRISSTRAINING

1 2 3 4 5 6 **Objekt 01 / 02**

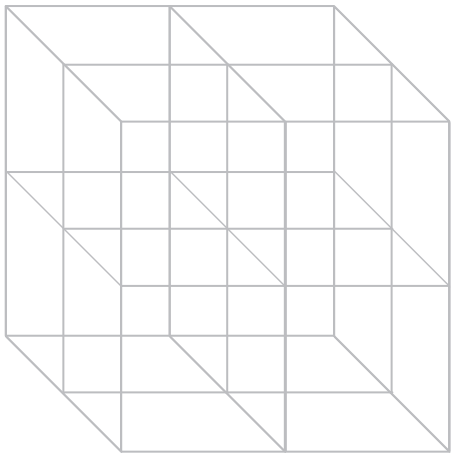

A

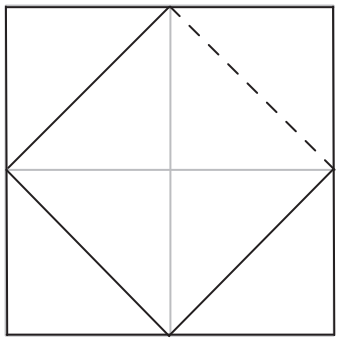

S

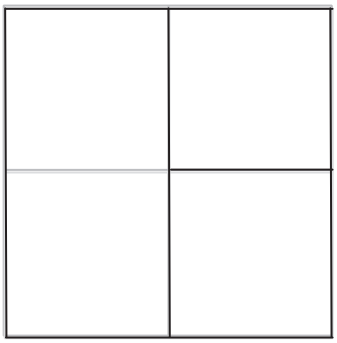

G

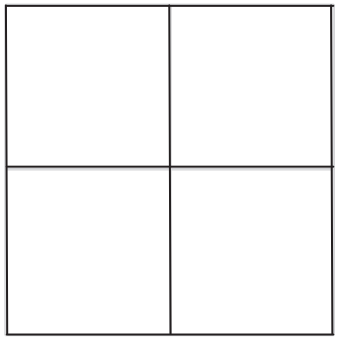

* Zeichne hier das durch die drei Risse festgelegte Objekt in Schrägrissdarstellung ein.

Stufe 2 I Objekt 01

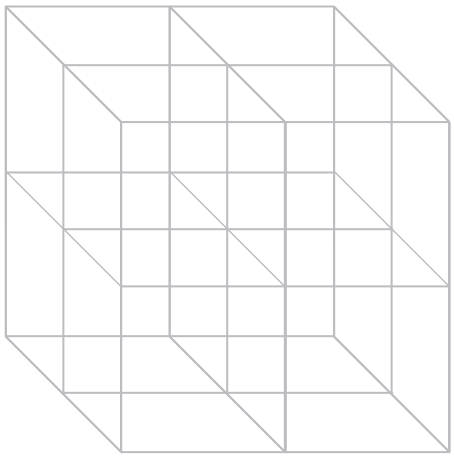

A

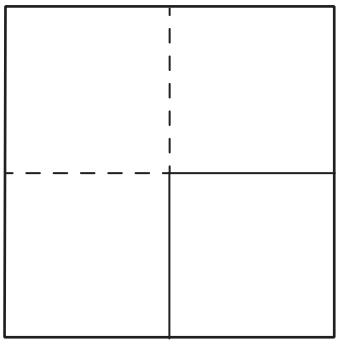

S

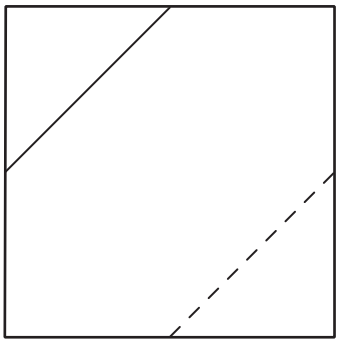

G

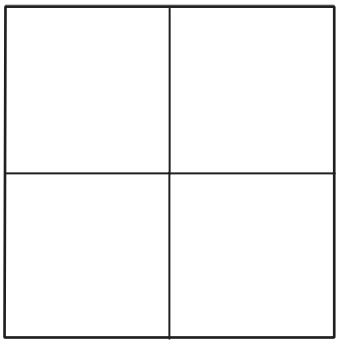

* Zeichne hier das durch die drei Risse festgelegte Objekt in Schrägrissdarstellung ein.

Stufe 2 I Objekt 02

SCHRÄGRISSTRAINING

1 2 3 4 5 6 **Objekt 02 / 03**

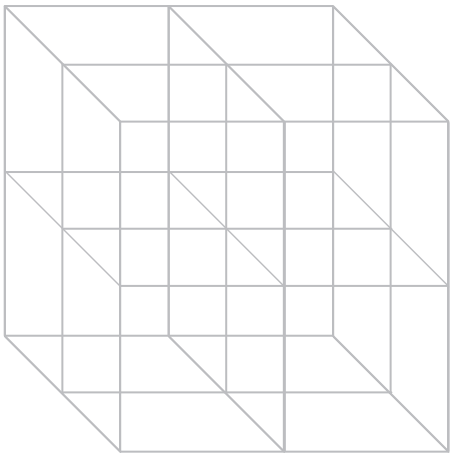

A

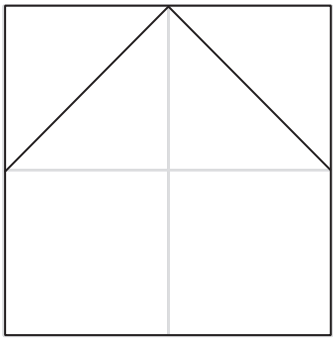

S

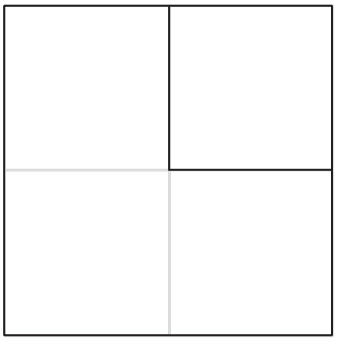

G

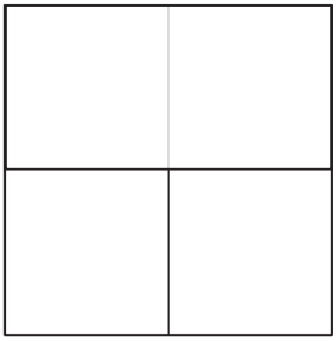

* Zeichne hier das durch die drei Risse festgelegte Objekt in Schrägrissdarstellung ein.

Stufe 2 I Objekt 03

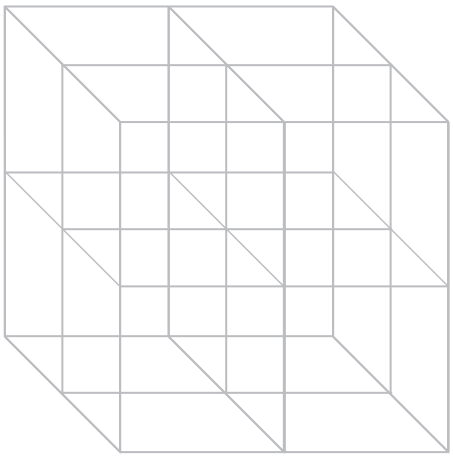

A

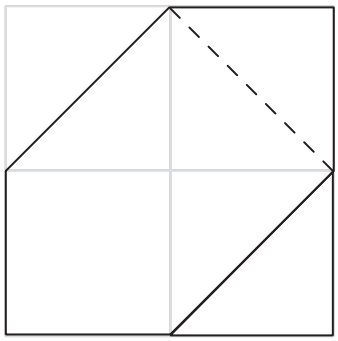

S

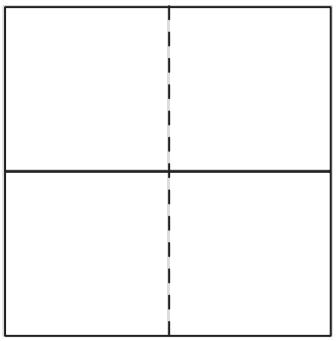

G

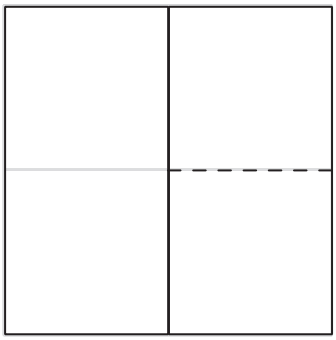

* Zeichne hier das durch die drei Risse festgelegte Objekt in Schrägrissdarstellung ein.

Stufe 2 I Objekt 04

SCHRÄGRISSTRAINING

1 2 3 4 5 6 **Objekt 05 / 06**

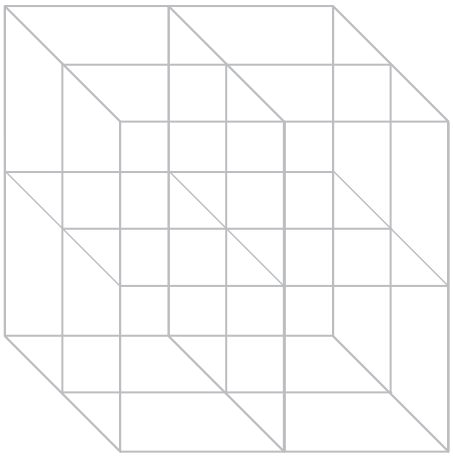

A

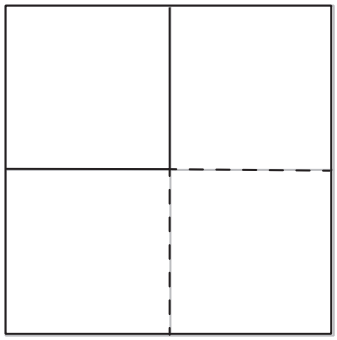

S

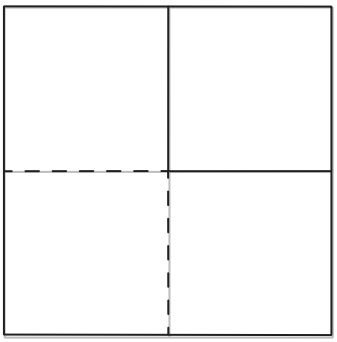

G

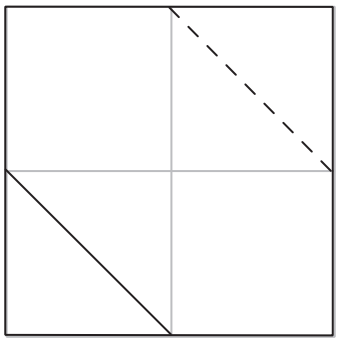

* Zeichne hier das durch die drei Risse festgelegte Objekt in Schrägrissdarstellung ein.

Stufe 2 I Objekt 05

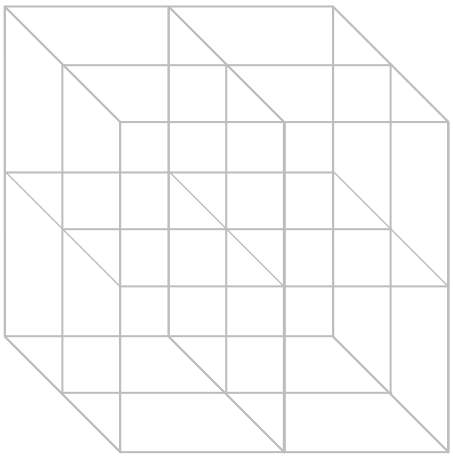

A

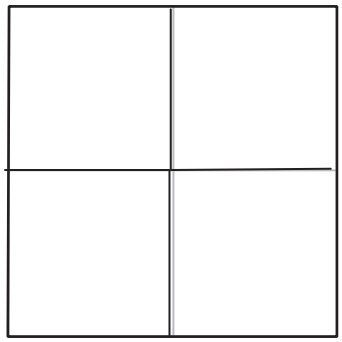

S

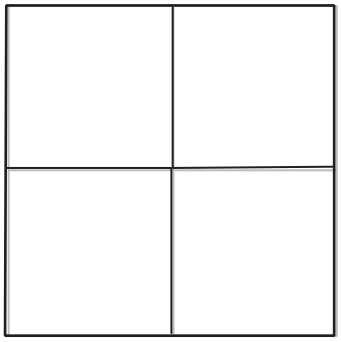

G

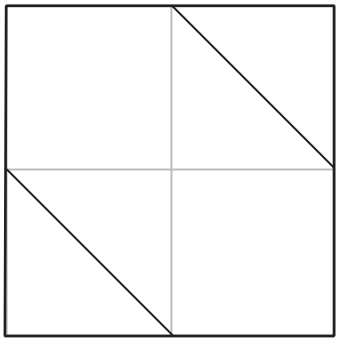

* Zeichne hier das durch die drei Risse festgelegte Objekt in Schrägrissdarstellung ein.

Stufe 2 I Objekt 06

SCHRÄGRISSTRAINING

1 2 **3** 4 5 6

Objekt 01 / 02

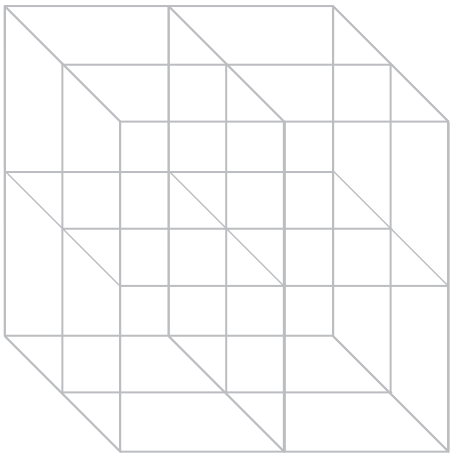

A

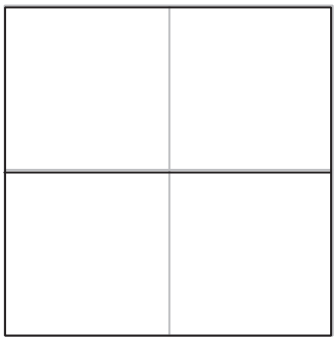

S

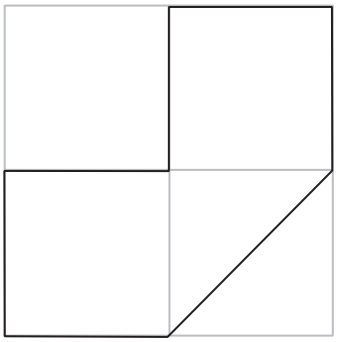

G

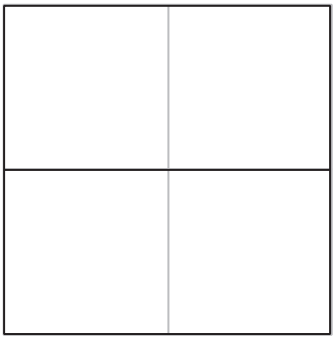

* Zeichne hier das durch die drei Risse festgelegte Objekt in Schrägrissdarstellung ein.

Stufe 3 I Objekt 01

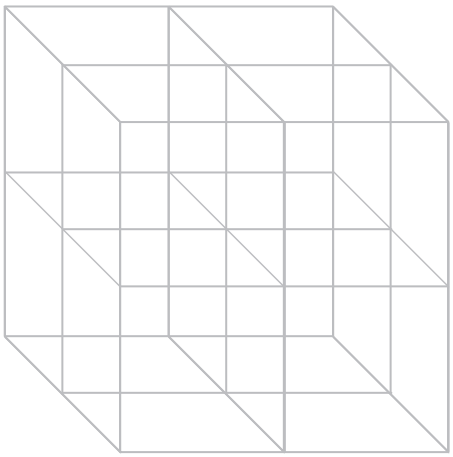

A

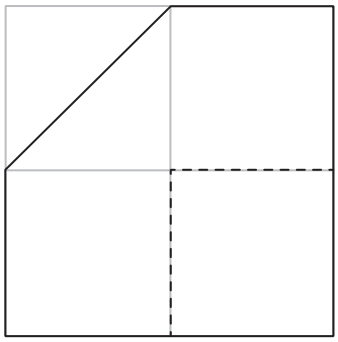

S

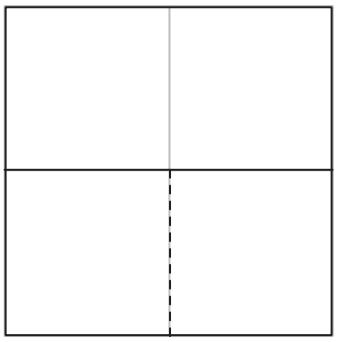

G

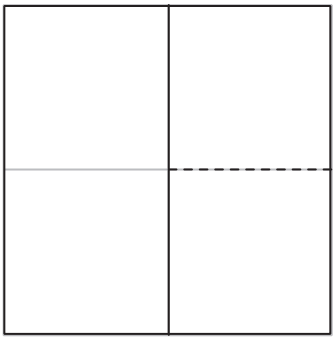

* Zeichne hier das durch die drei Risse festgelegte Objekt in Schrägrissdarstellung ein.

Stufe 3 I Objekt 02

SCHRÄGRISSTRAINING

1 2 3 4 5 6 **Objekt 03 / 04**

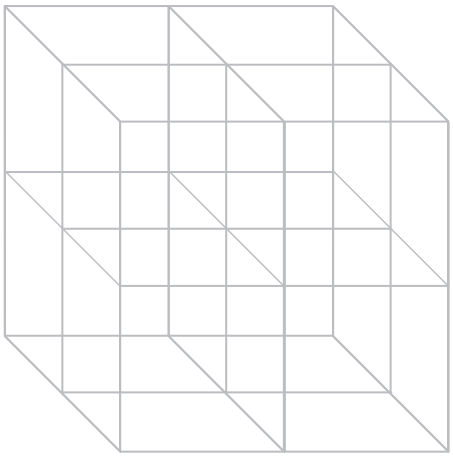

A

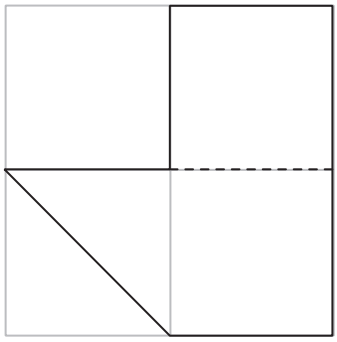

S

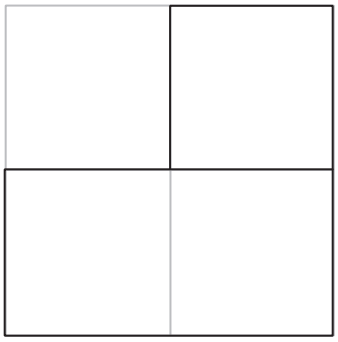

G

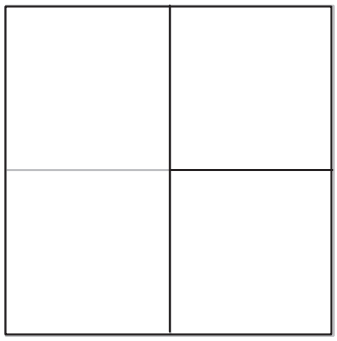

* Zeichne hier das durch die drei Risse festgelegte Objekt in Schrägrissdarstellung ein.

Stufe 3 I Objekt 03

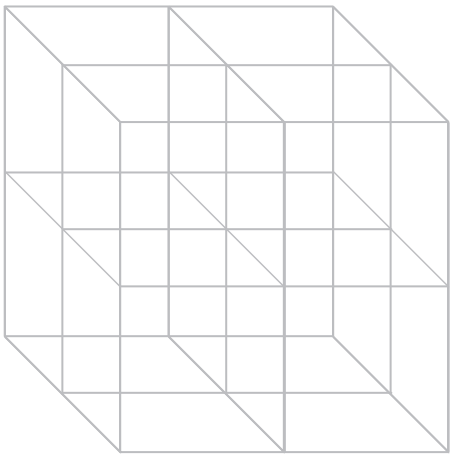

A

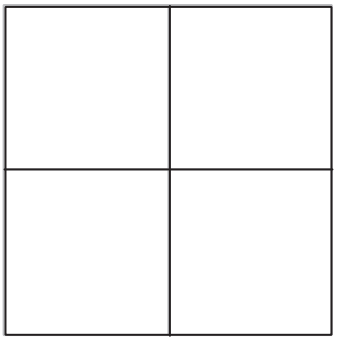

S

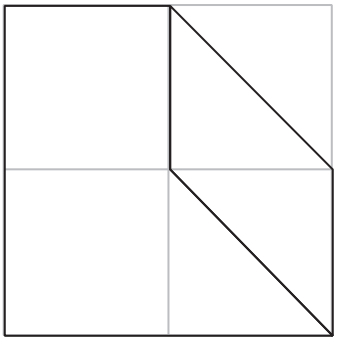

G

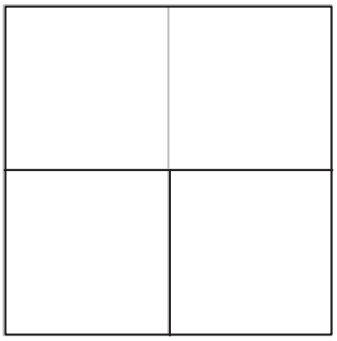

* Zeichne hier das durch die drei Risse festgelegte Objekt in Schrägrissdarstellung ein.

Stufe 3 I Objekt 04

SCHRÄGRISSTRAINING

1 2 3 4 5 6 **Objekt 05 / 06**

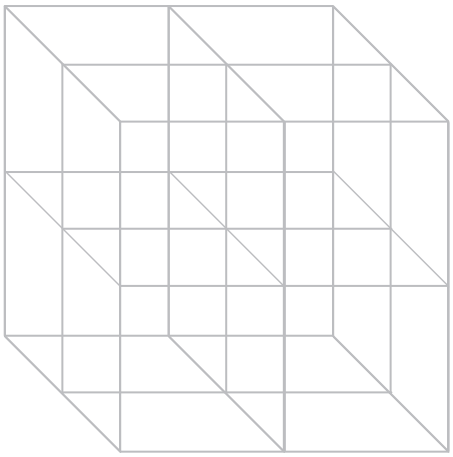

A

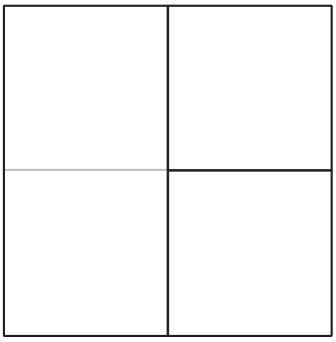

S

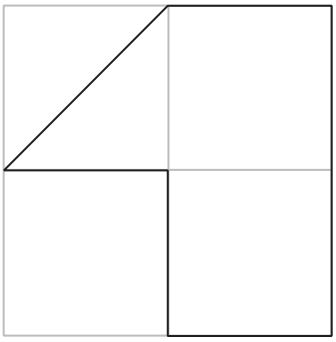

G

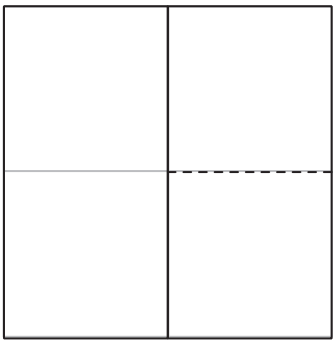

* Zeichne hier das durch die drei Risse festgelegte Objekt in Schrägrissdarstellung ein.

Stufe 3 I Objekt 05

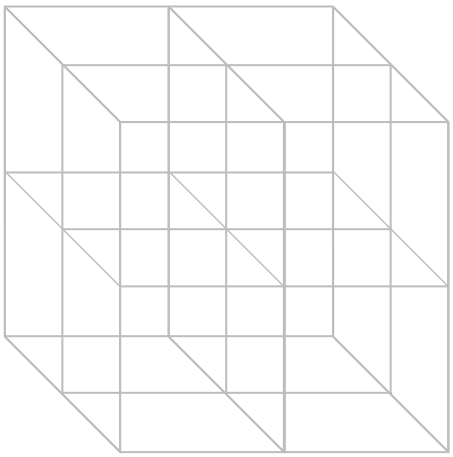

A

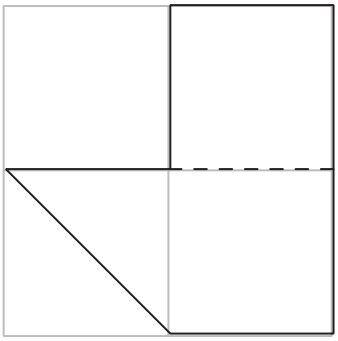

S

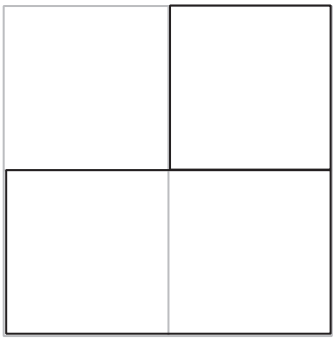

G

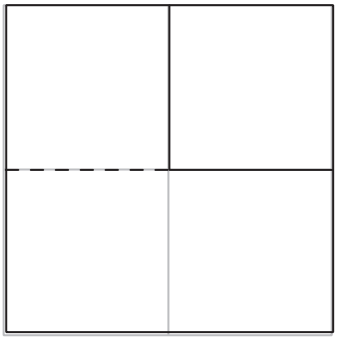

* Zeichne hier das durch die drei Risse festgelegte Objekt in Schrägrissdarstellung ein.

Stufe 3 I Objekt 06

SCHRÄGRISSTRAINING

1 2 **3** 4 5 6

Objekt 01 / 02

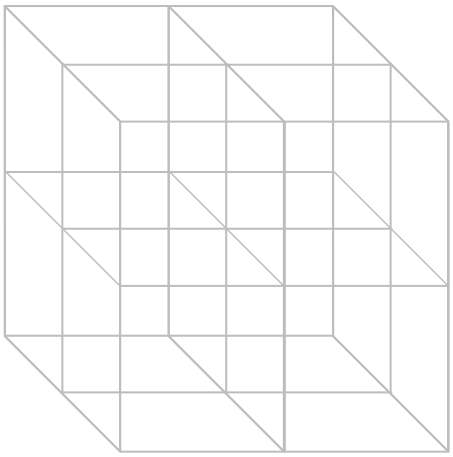

A

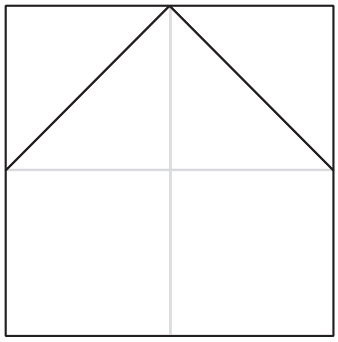

S

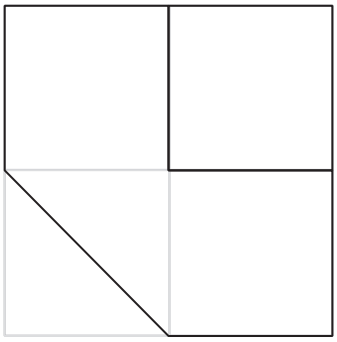

G

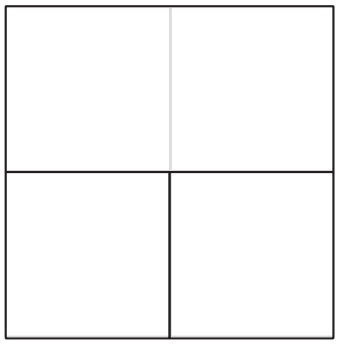

* Zeichne hier das durch die drei Risse festgelegte Objekt in Schrägrissdarstellung ein.

Stufe 1 I Objekt 01

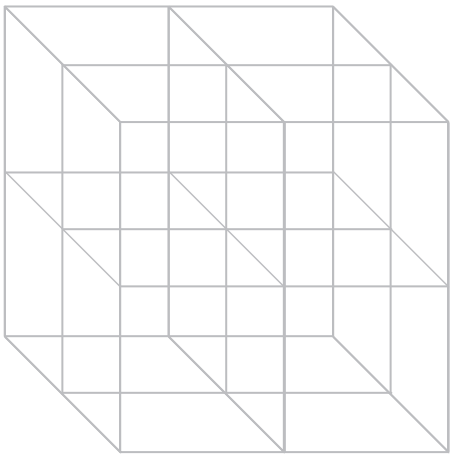

A

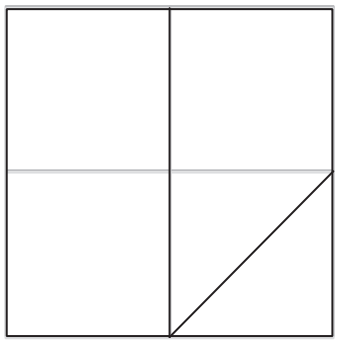

S

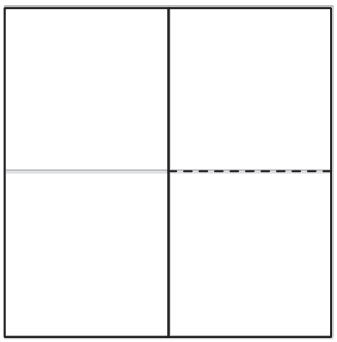

G

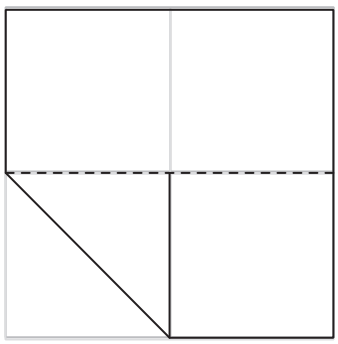

* Zeichne hier das durch die drei Risse festgelegte Objekt in Schrägrissdarstellung ein.

Stufe 1 I Objekt 02

SCHRÄGRISSTRAINING

1 2 3 4 5 6 **Objekt 03 / 04**

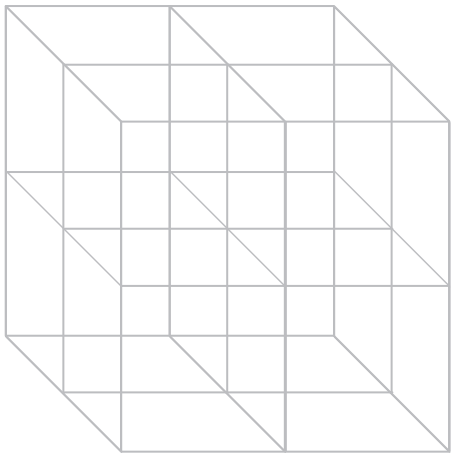

A

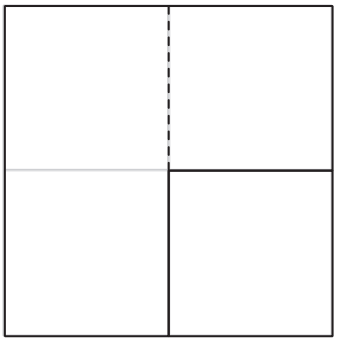

S

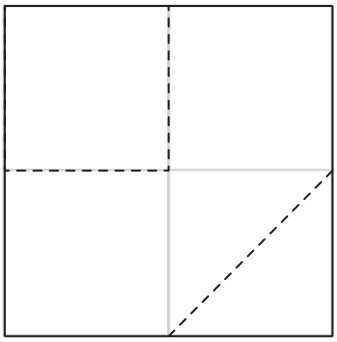

G

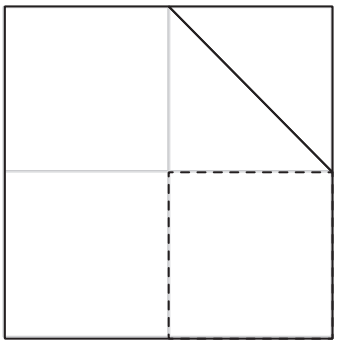

* Zeichne hier das durch die drei Risse festgelegte Objekt in Schrägrissdarstellung ein.

Stufe 1 I Objekt 03

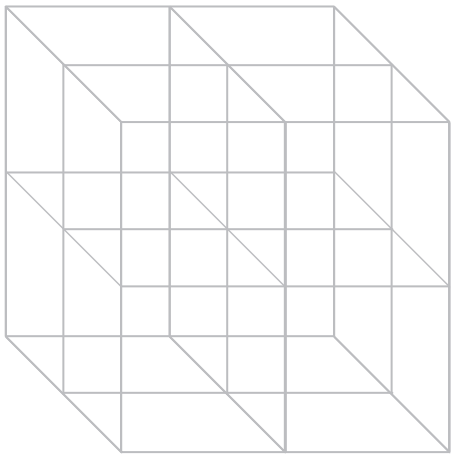

A

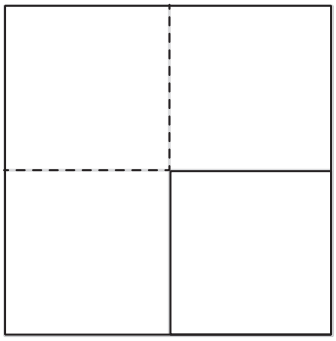

S

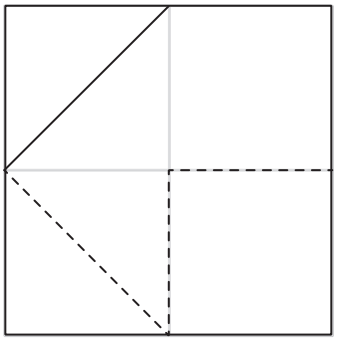

G

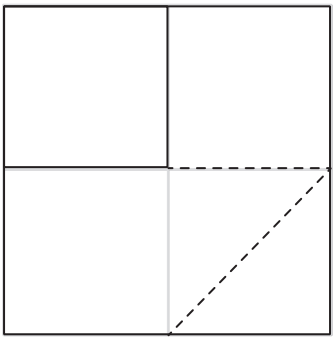

* Zeichne hier das durch die drei Risse festgelegte Objekt in Schrägrissdarstellung ein.

Stufe 1 I Objekt 04

SCHRÄGRISSTRAINING

1 2 3 4 5 6 **Objekt 05 / 06**

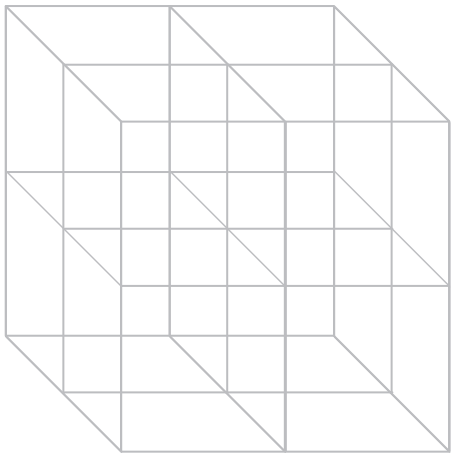

A

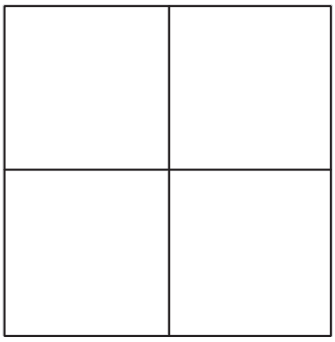

S

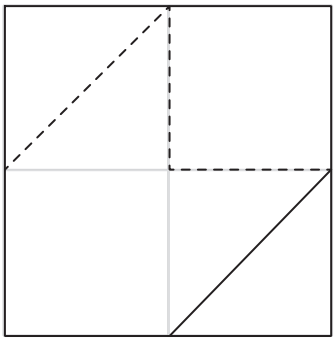

G

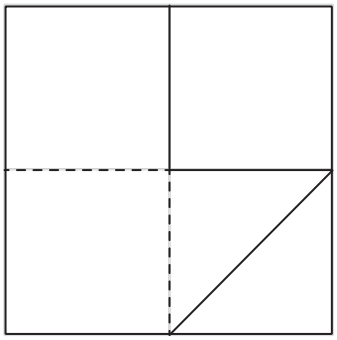

* Zeichne hier das durch die drei Risse festgelegte Objekt in Schrägrissdarstellung ein.

Stufe 1 I Objekt 05

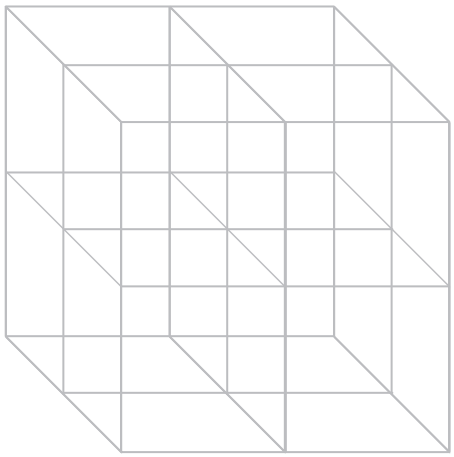

A

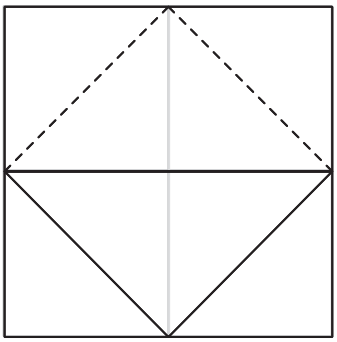

S

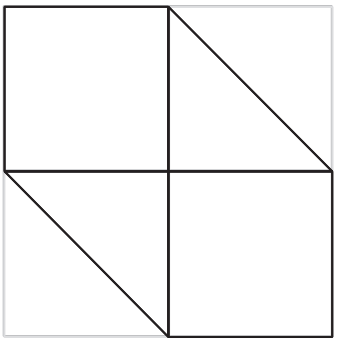

G

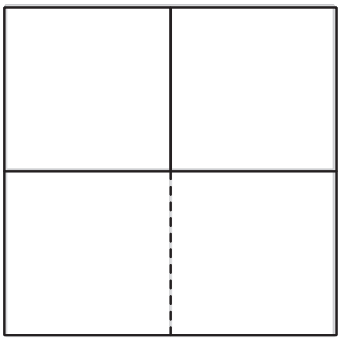

* Zeichne hier das durch die drei Risse festgelegte Objekt in Schrägrissdarstellung ein.

Stufe 1 I Objekt 06

SCHRÄGRISSTRAINING

1 2 3 4 **5** 6

Objekt 01 / 02

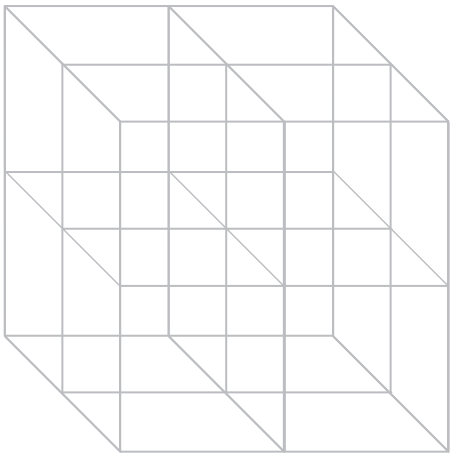

A

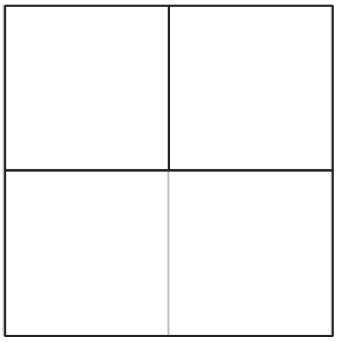

S

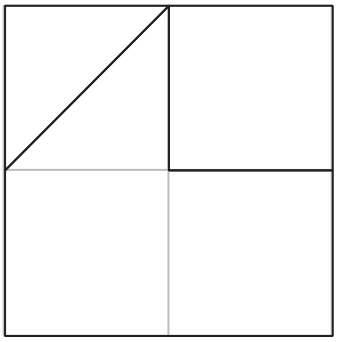

G

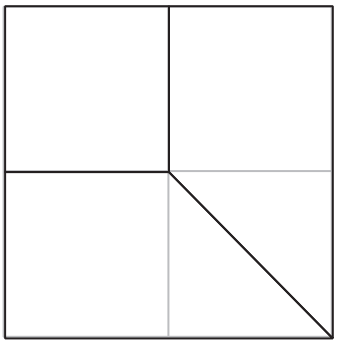

* Zeichne hier das durch die drei Risse festgelegte Objekt in Schrägrissdarstellung ein.

Stufe 5 I Objekt 01

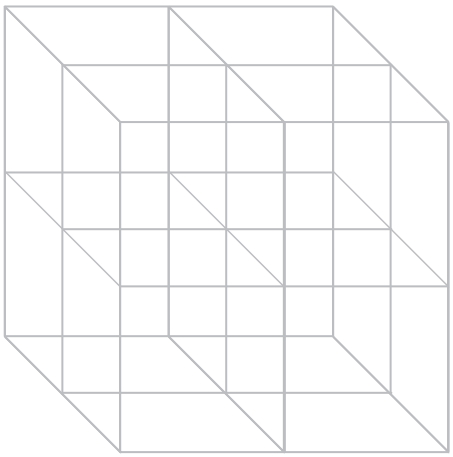

A

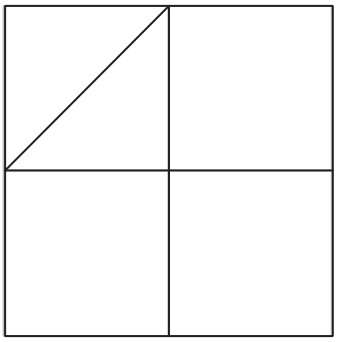

S

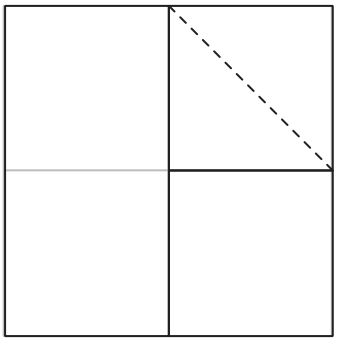

G

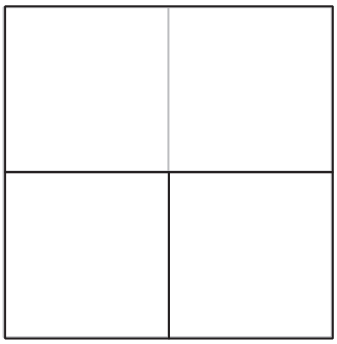

* Zeichne hier das durch die drei Risse festgelegte Objekt in Schrägrissdarstellung ein.

Stufe 5 I Objekt 02

SCHRÄGRISSTRAINING

1 2 3 4 **5** 6

Objekt 03 / 04

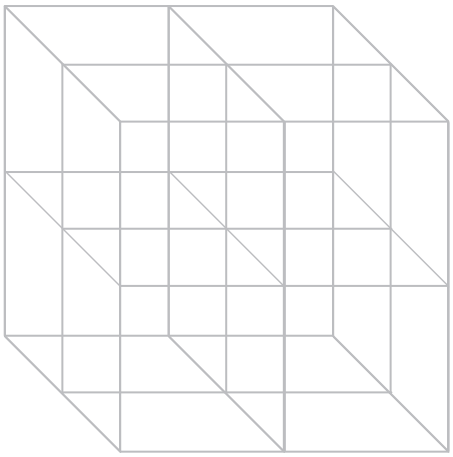

A

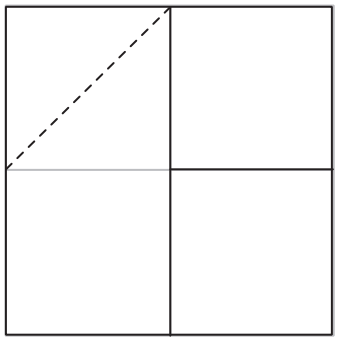

S

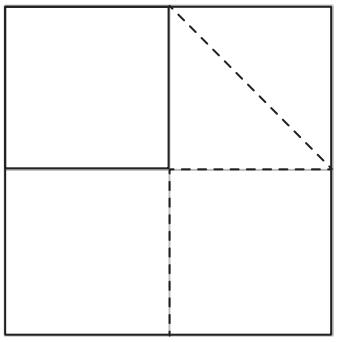

G

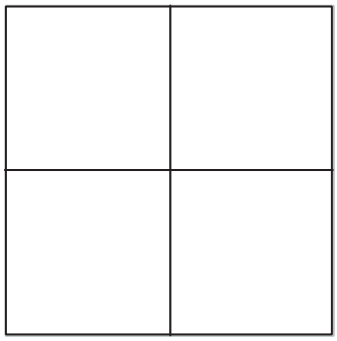

* Zeichne hier das durch die drei Risse festgelegte Objekt in Schrägrissdarstellung ein.

Stufe 5 I Objekt 03

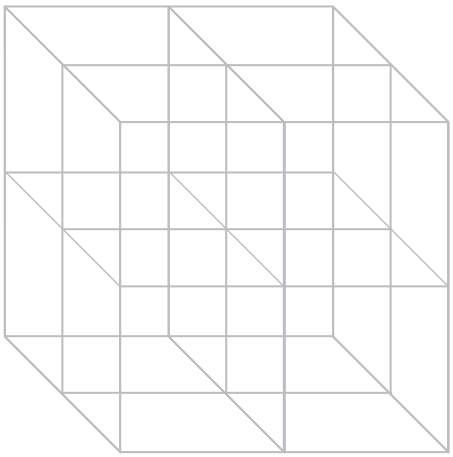

A

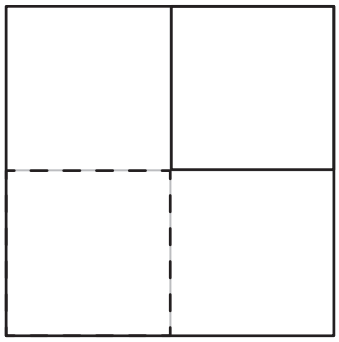

S

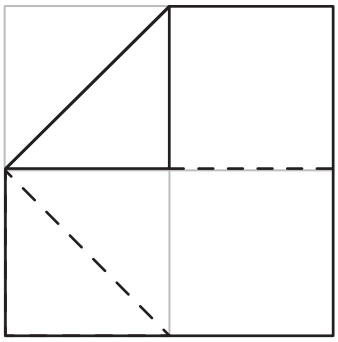

G

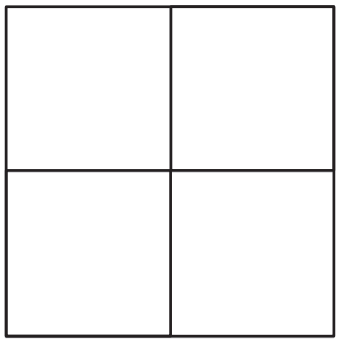

* Zeichne hier das durch die drei Risse festgelegte Objekt in Schrägrissdarstellung ein.

Stufe 5 I Objekt 04

SCHRÄGRISSTRAINING

1 2 3 4 **5** 6

Objekt 05 / 06

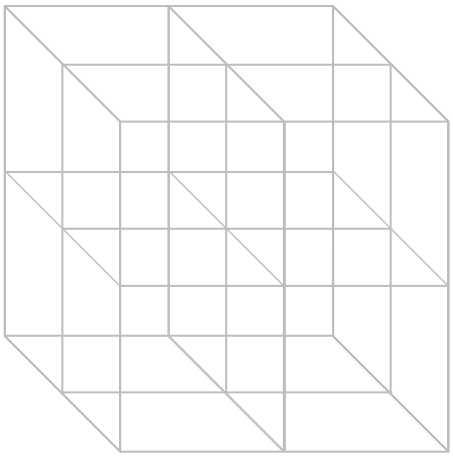

A

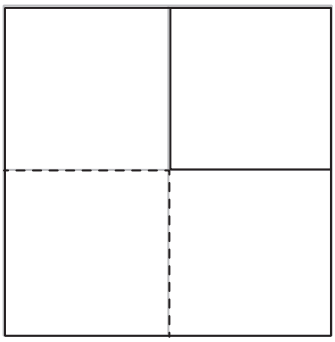

S

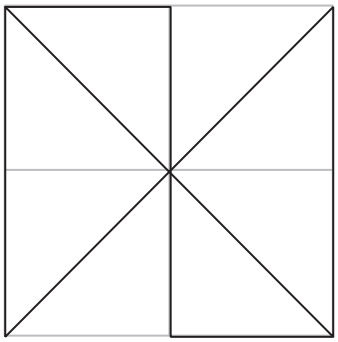

G

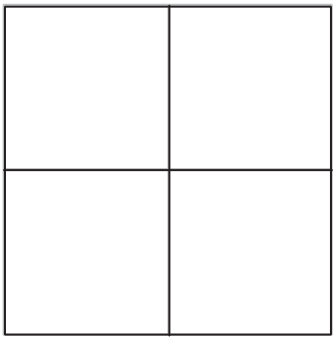

* Zeichne hier das durch die drei Risse festgelegte Objekt in Schrägrissdarstellung ein.

Stufe 5 I Objekt 05

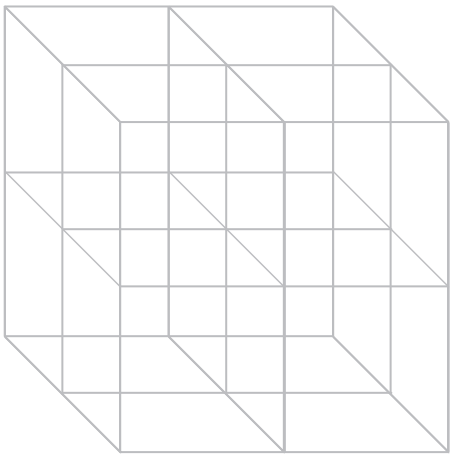

A

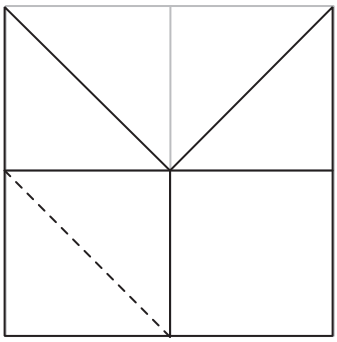

S

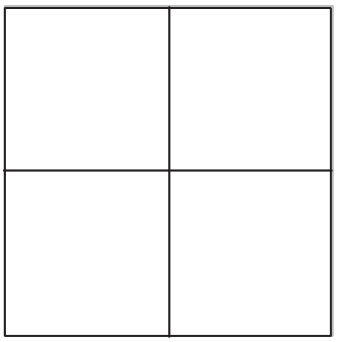

G

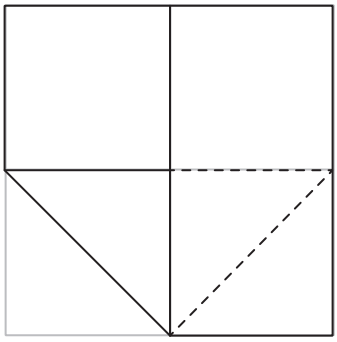

* Zeichne hier das durch die drei Risse festgelegte Objekt in Schrägrissdarstellung ein.

Stufe 5 I Objekt 06

SCHRÄGRISSTRAINING

1 2 3 4 5 6 **Objekt 01 / 02**

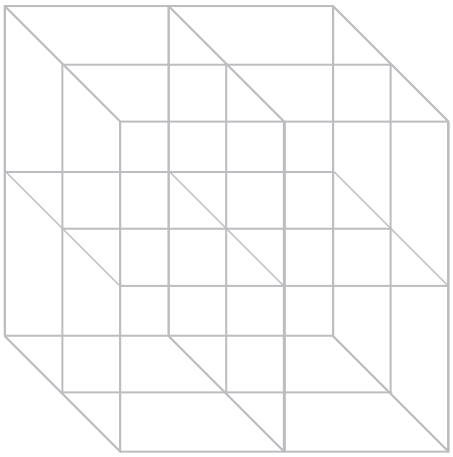

A

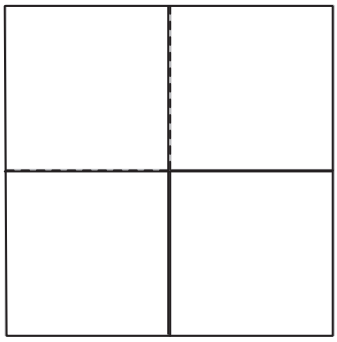

S

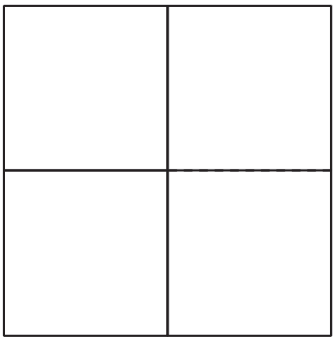

G

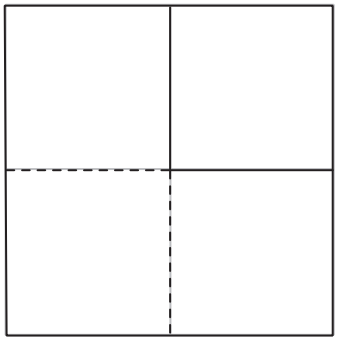

* Zeichne hier das durch die drei Risse festgelegte Objekt in Schrägrissdarstellung ein.

Stufe 6 I Objekt 01

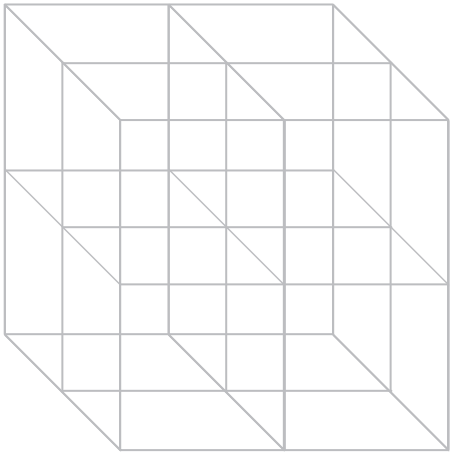

A

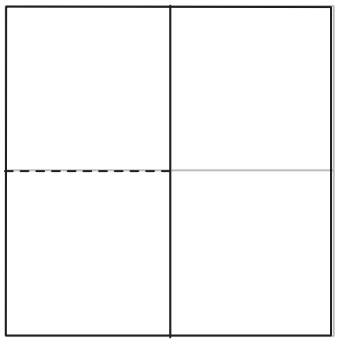

S

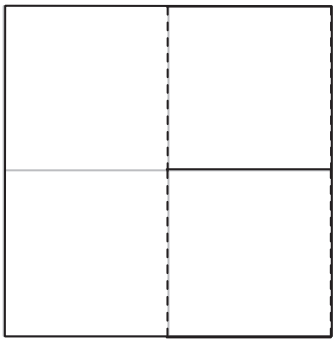

G

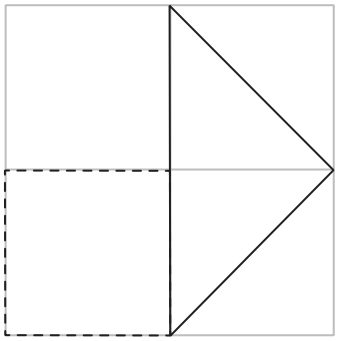

* Zeichne hier das durch die drei Risse festgelegte Objekt in Schrägrissdarstellung ein.

Stufe 6 I Objekt 02

SCHRÄGRISSTRAINING

1 2 3 4 5 6 **Objekt 03 / 04**

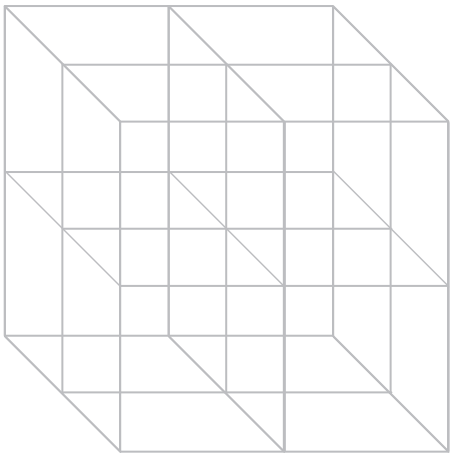

A

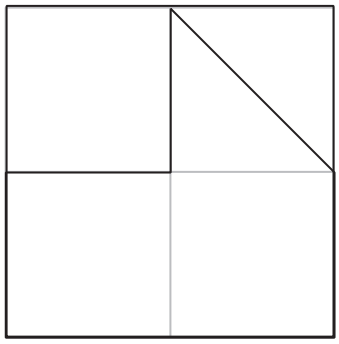

S

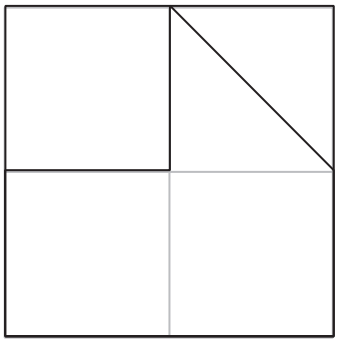

G

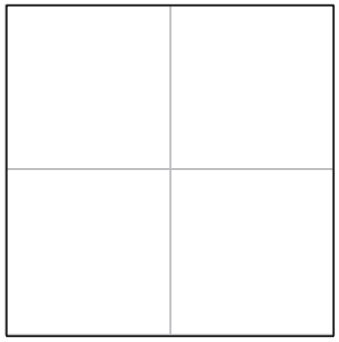

* Zeichne hier das durch die drei Risse festgelegte Objekt in Schrägrissdarstellung ein.

Stufe 6 I Objekt 03

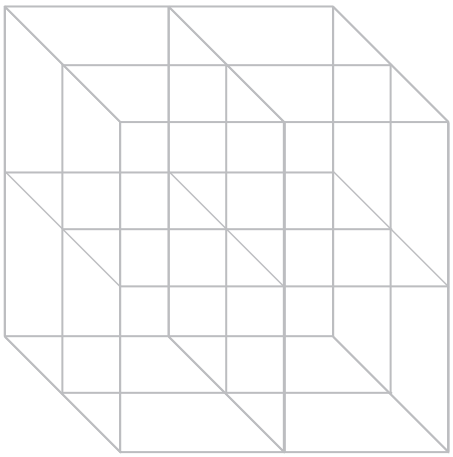

A

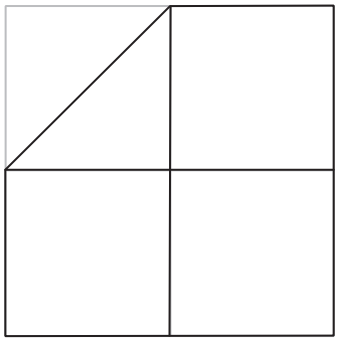

S

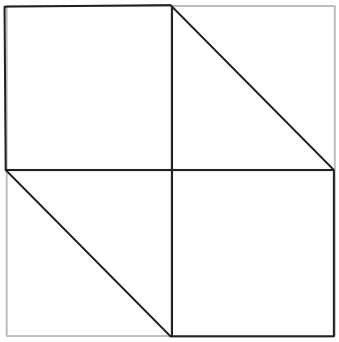

G

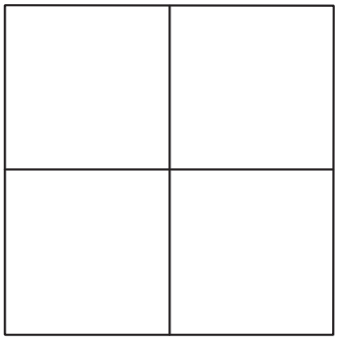

* Zeichne hier das durch die drei Risse festgelegte Objekt in Schrägrissdarstellung ein.

Stufe 6 I Objekt 04

SCHRÄGRISSTRAINING

1 2 3 4 5 6 **Objekt 05 / 06**

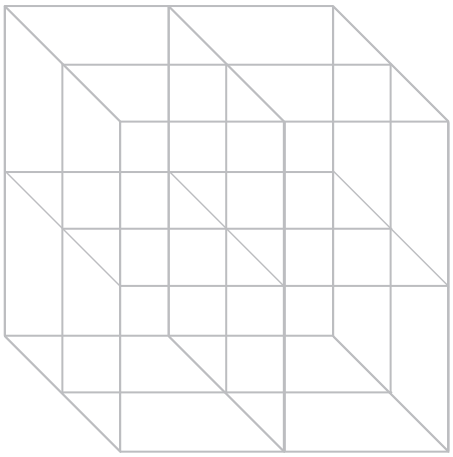

A

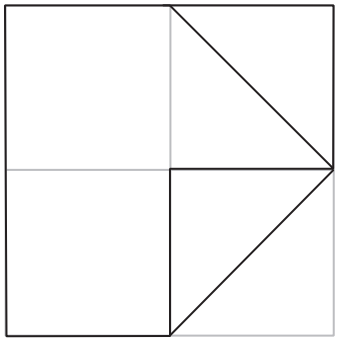

S

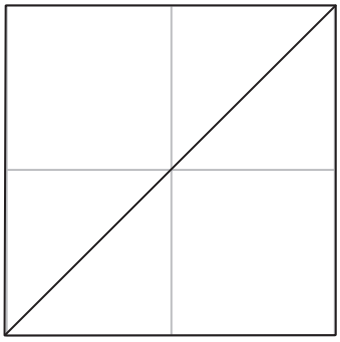

G

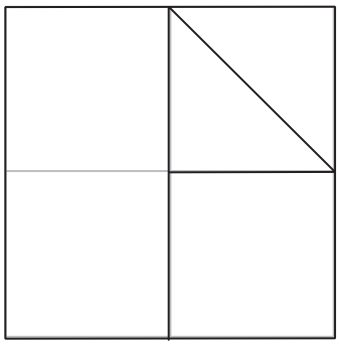

* Zeichne hier das durch die drei Risse festgelegte Objekt in Schrägrissdarstellung ein.

Stufe 6 I Objekt 05

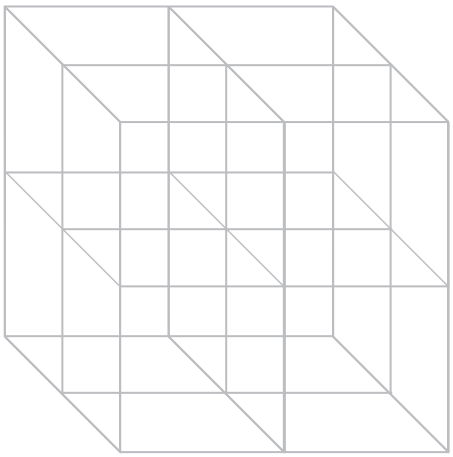

A

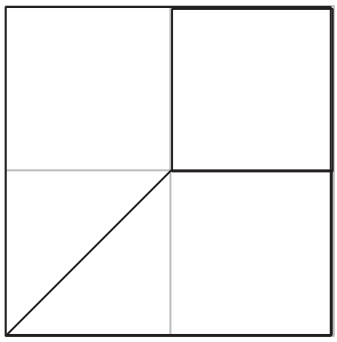

S

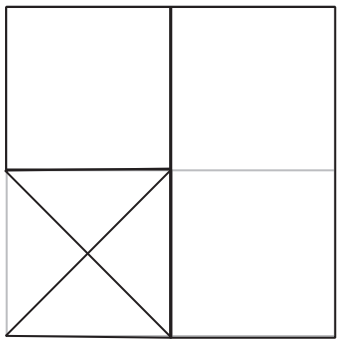

G

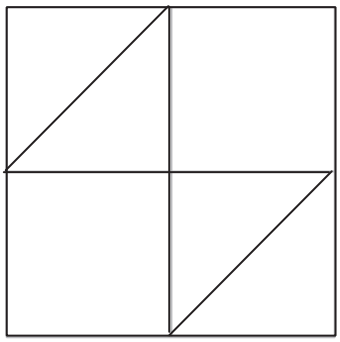

* Zeichne hier das durch die drei Risse festgelegte Objekt in Schrägrissdarstellung ein.

Stufe 6 I Objekt 06